Regn løs 6

Form og Figurer

1. klasse

Navn og klasse

Skriv datoen når du har afsluttet en opgave.

Opgave / Værksted	Dato	Godkendt
1.		
2.		
3.		
4.		
5.		
6.		
7.		
8.		
9.		
10.		
11.		
12.		
13.		

Regn Løs 6: Form og figurer er udarbejdet af Maiken Gagner og Malte von Sehested til brug i matematikundervisningen på Utterslev Skole. Materialet må frit kopieres og redigeres så længe Creative Commons Licensen overholdes. Dette betyder at materialet ikke må benyttes kommercielt og at redigeret materiale skal udgives på samme vilkår som dette materiale. Læs mere på www.creativecommons.dk eller på www.maltematik.dk.

1.

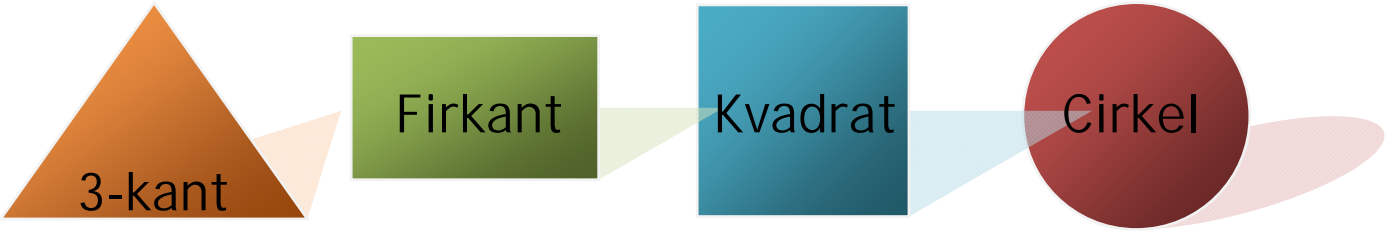

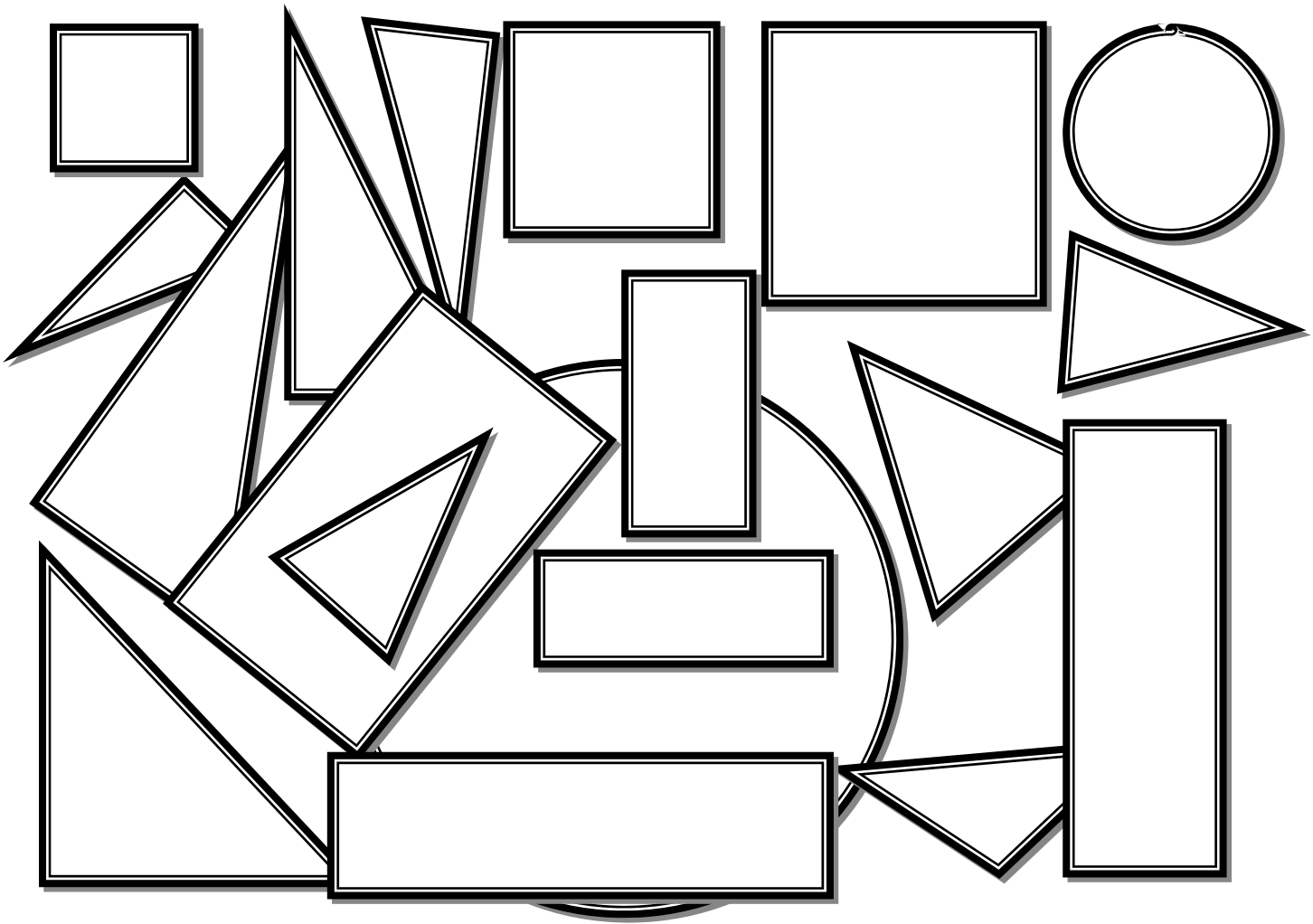

Farv og tæl figurer

Farv og tæl figurerne på siden.

Materialer	Hvor svært?
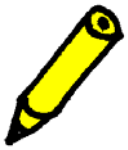 Blyant 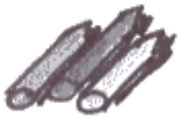 Farver	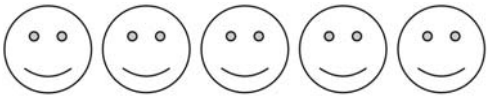 Hvor sjovt? 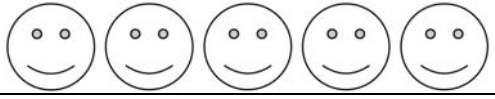

2.

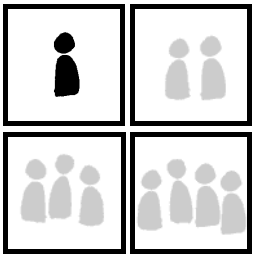

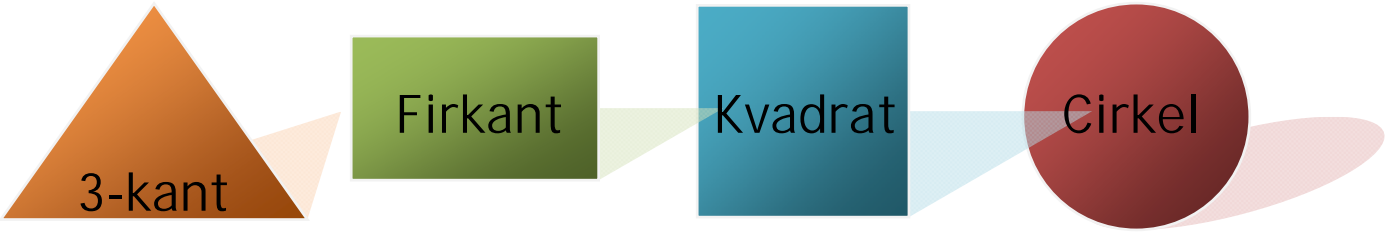

Tegn figurer

Tegn det angivne antal figurer.

7 6 2 3

Materialer	Hvor svært?
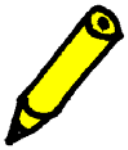 Blyant	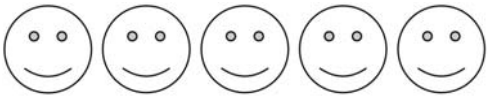 Hvor sjovt? 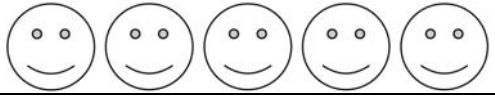

3. Tegn rektangler

Tegn så mange forskellige rektangler du kan.

Materialer	Hvor svært?
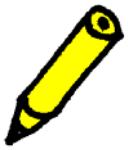 Blyant	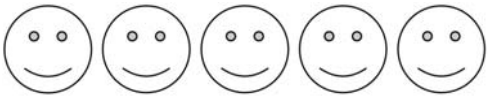 Hvor sjovt? 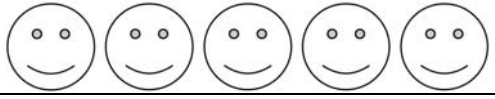

4.

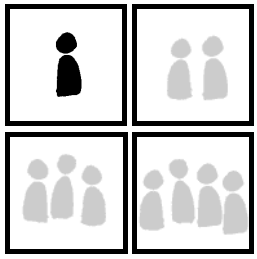

Tegn kvadrater

Tegn så mange forskellige kvadrater du kan.

Materialer	Hvor svært?
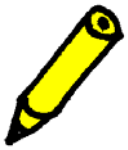 Blyant	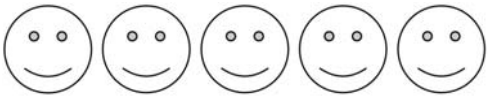 Hvor sjovt? 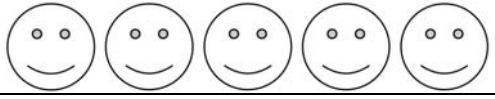

5. Plusfirkanter

Regn firkanter ud ved at bruge plus.

+	19	18	17	16
14				
16				
18				

+	34	23	51	43
21				
43				
63				

+	43	26	69	12
34				
86				
23				

Materialer

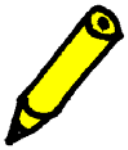

Blyant

Hvor svært?

Hvor sjovt?

6.

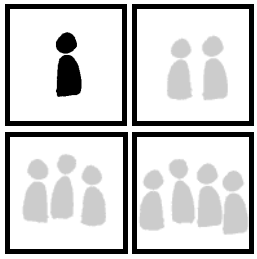

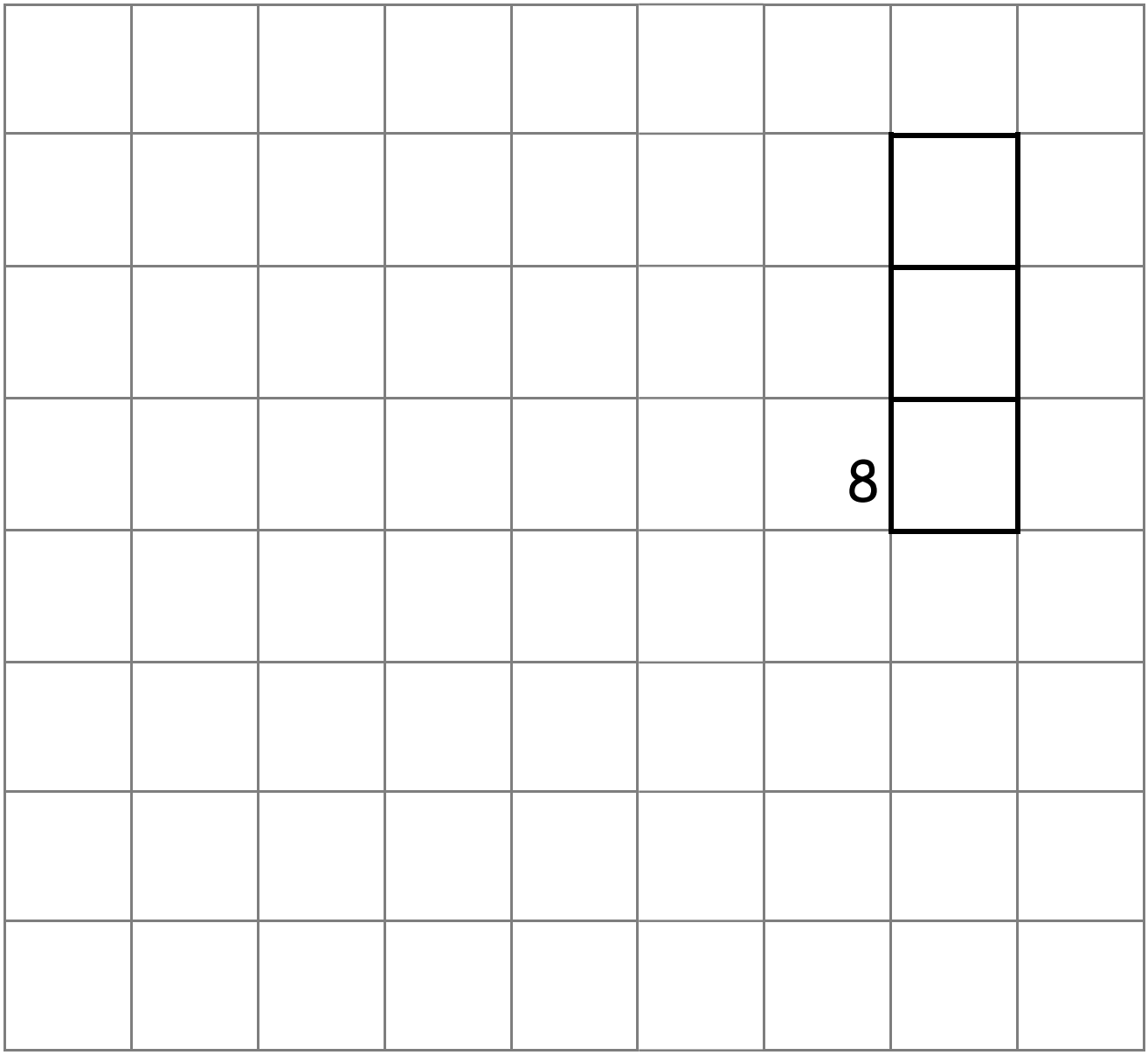

Byg og tæl med 3

Byg og tegn figurer med 3 centicubes. Tæl rundt om figuren hvor langt der er.

Materialer	Hvor svært? / Hvor sjovt?
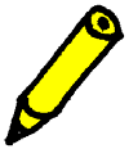 Blyant 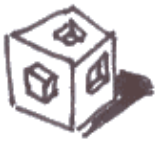 Centicubes	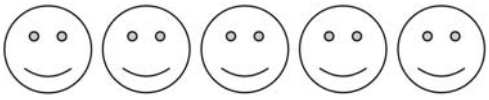 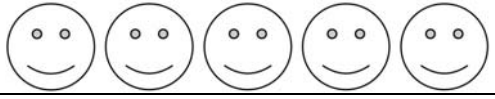

7.

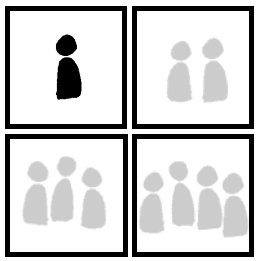

Byg og tæl med 4

Byg og tegn figurer med 4 centicubes. Tæl rundt om figuren hvor langt der er.

Materialer	Hvor svært?
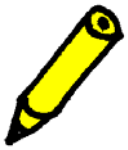 Blyant 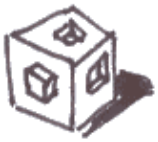 Centicubes	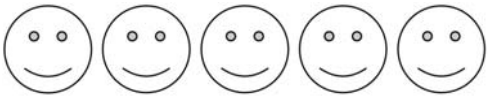 Hvor sjovt? 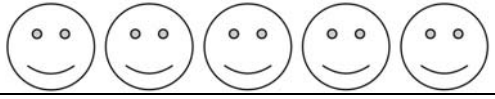

7.

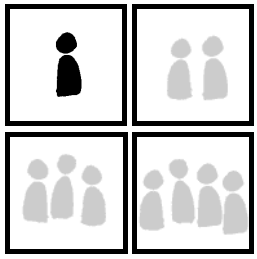

Byg og tæl med 5

Byg og tegn figurer med 5 centicubes. Tæl rundt om figuren hvor langt der er.

Materialer	Hvor svært?
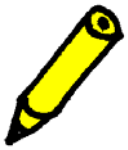 Blyant 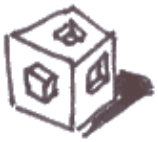 Centicubes	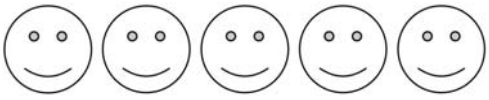 Hvor sjovt? 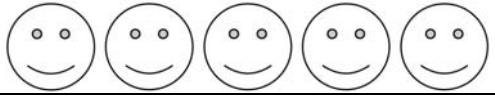

9.

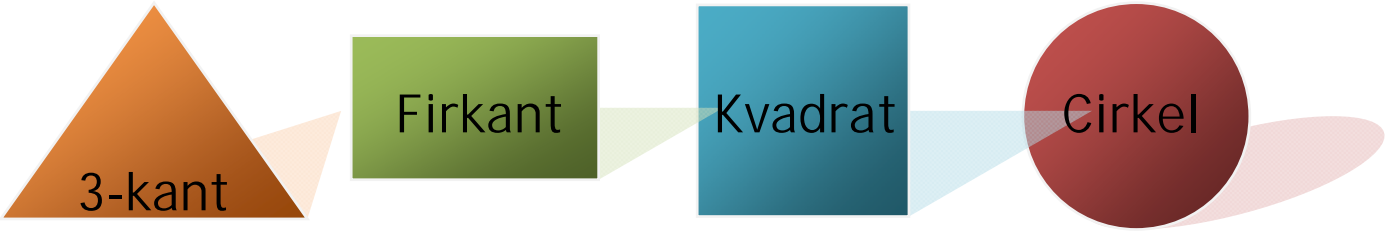

Tegn figurer

Tegn det angivne antal figurer.

12 3 3 1

Materialer	Hvor svært?
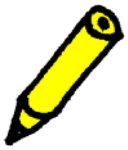 Blyant	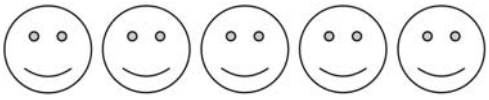 Hvor sjovt? 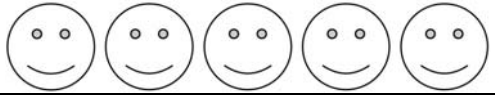

10. Farv og tæl figurer

Farv og tæl figurerne på siden..

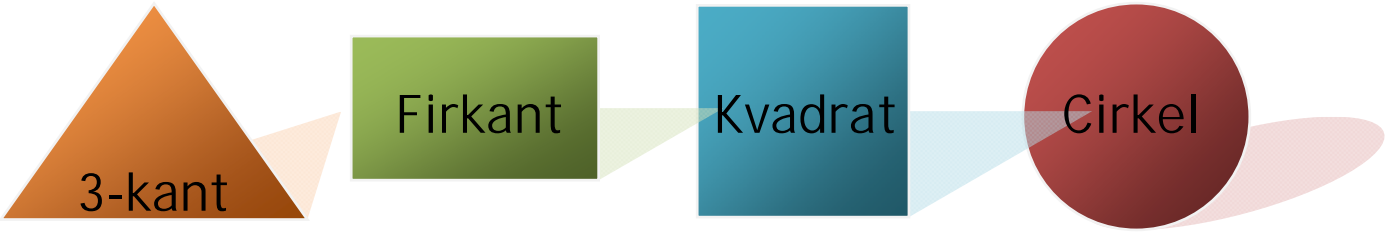

_____ _____ _____ _____

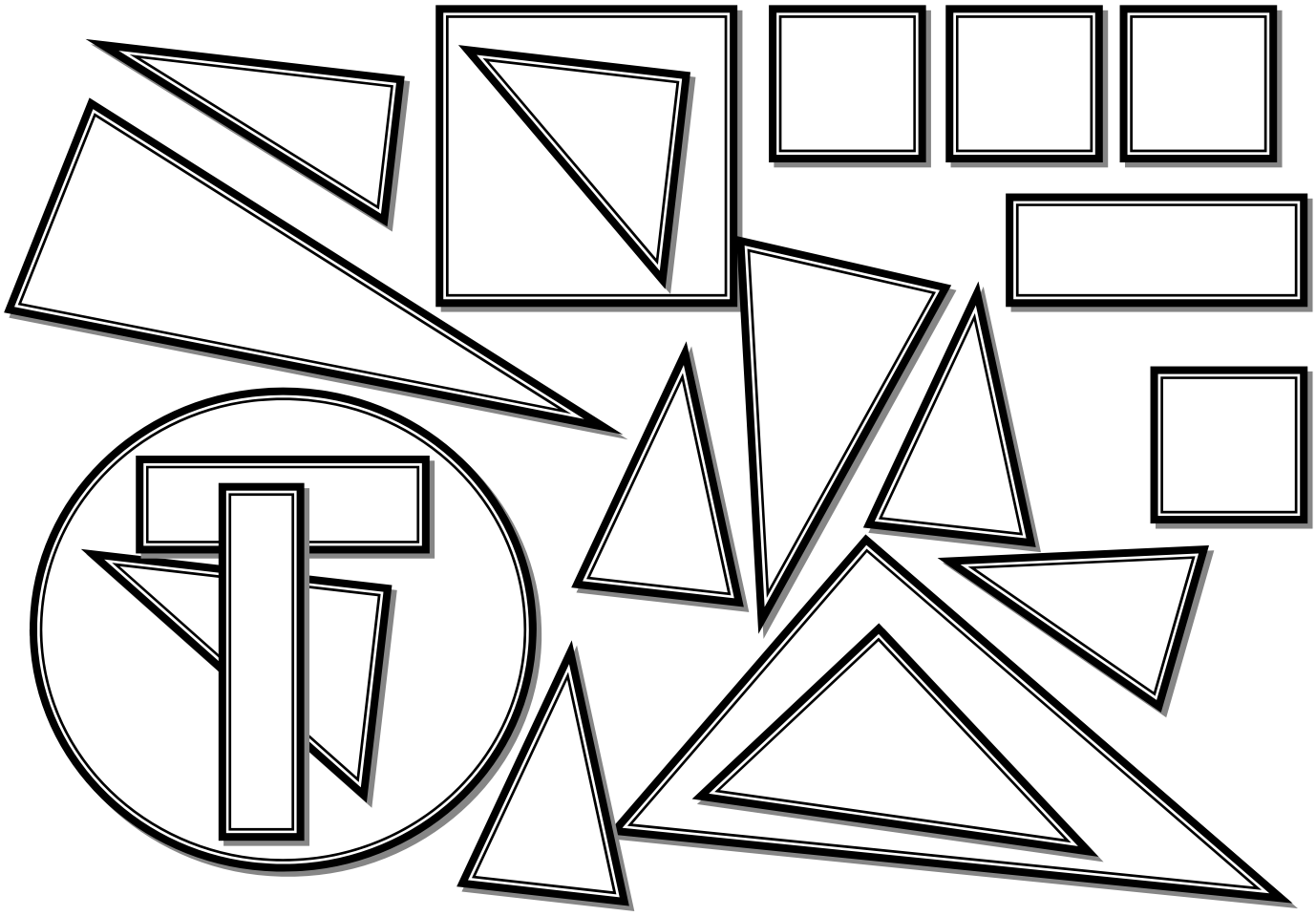

Materialer	Hvor svært?
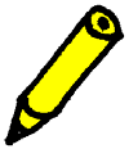 Blyant 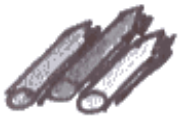 Farver	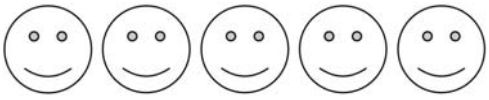 Hvor sjovt? 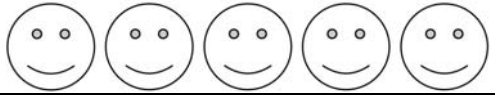

11. Tæl kanter

Tæl antallet af forskellige figurer der gemmer sig i den store figur.

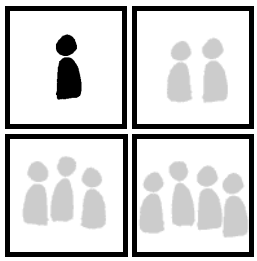

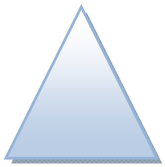	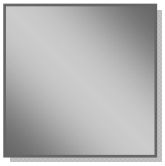	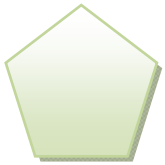	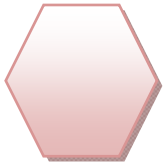

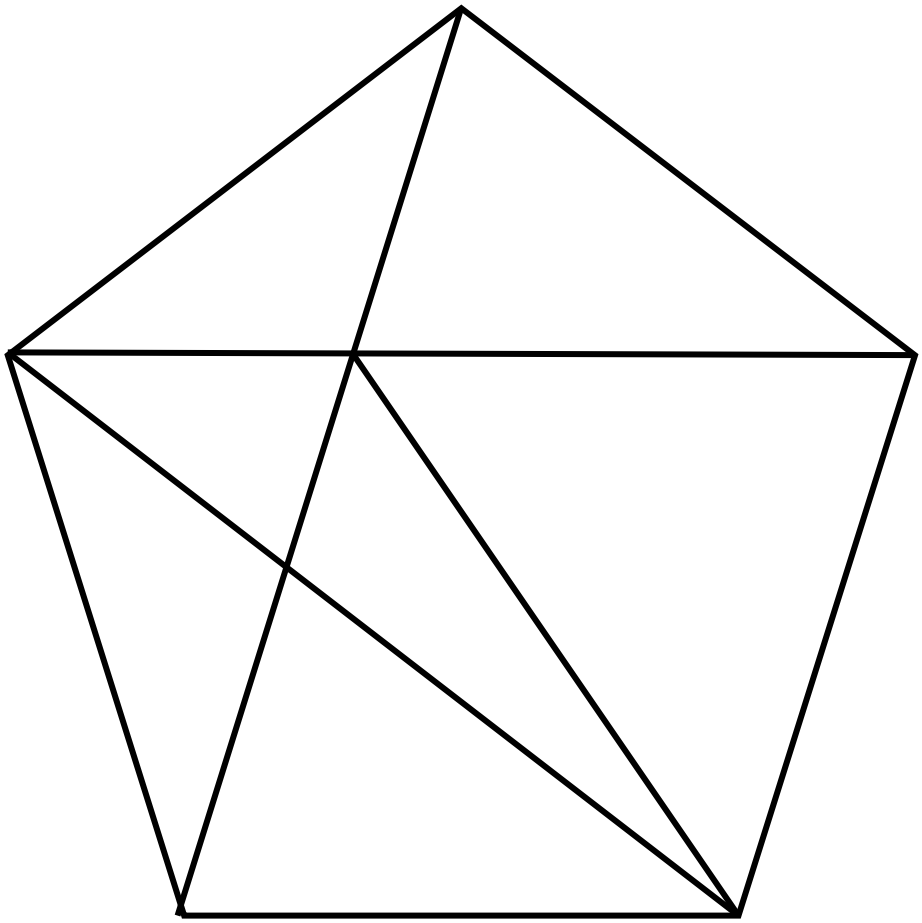

Materialer	Hvor svært?
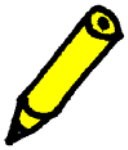 Blyant	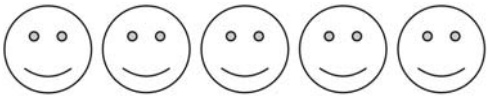 Hvor sjovt? 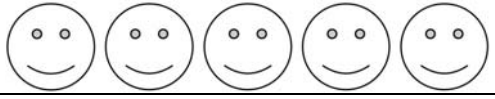

12.

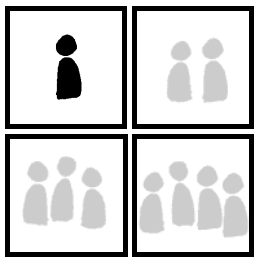

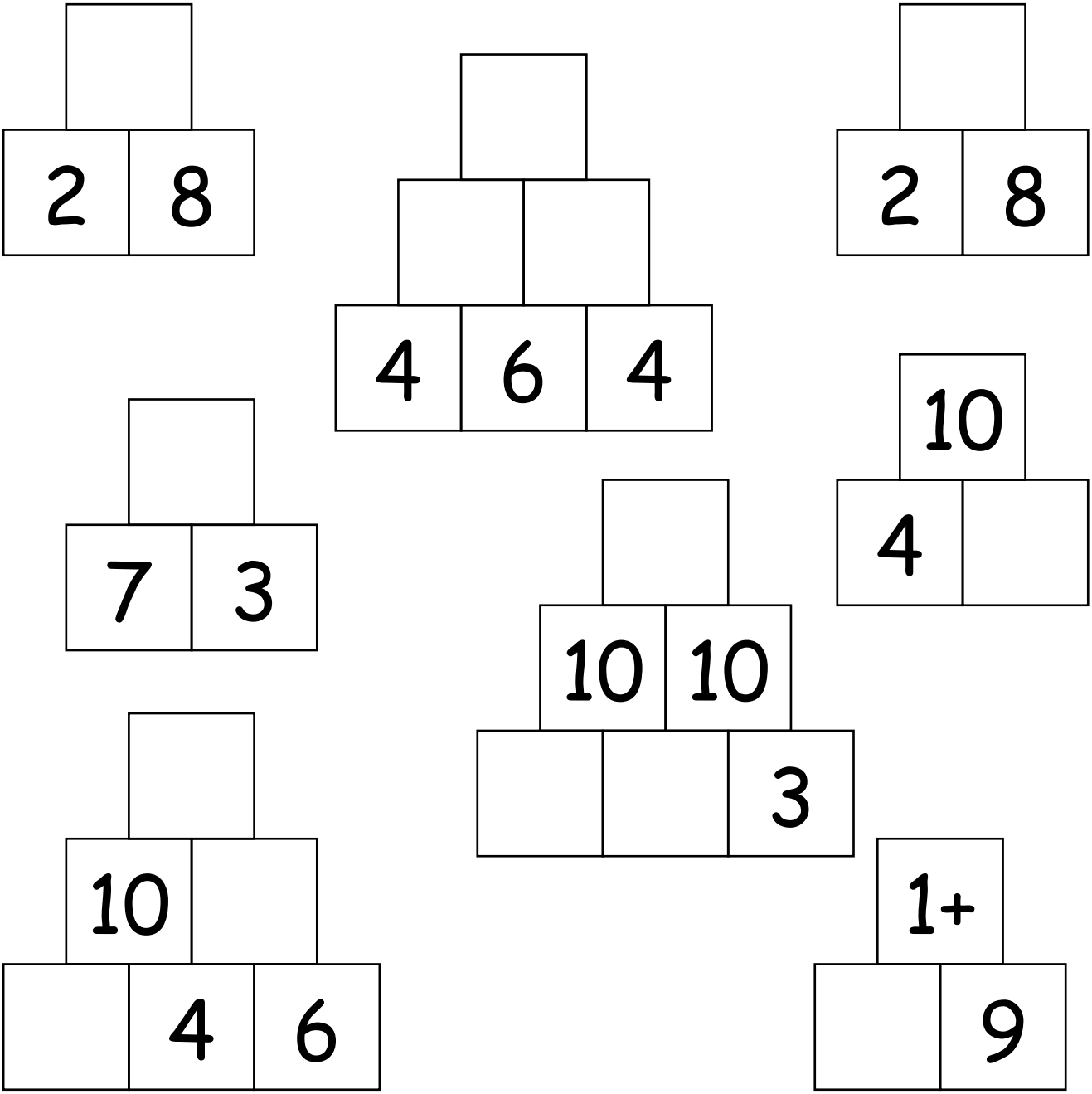

Talpyramider

Resultatet af to nabotal skrives i det felt der står umiddelbart over.

Materialer	Hvor svært?
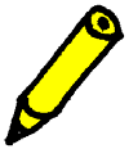 Blyant	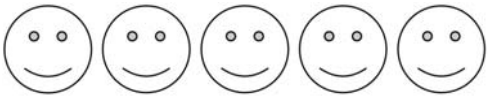 Hvor sjovt? 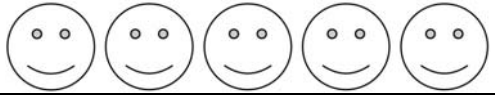

13. Tæl kanter

Tæl antallet af forskellige figurer der gemmer sig i den store figur..

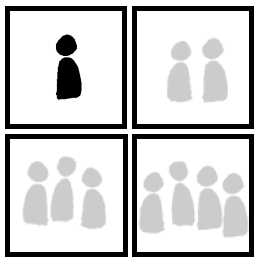

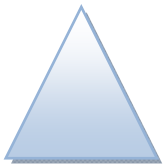	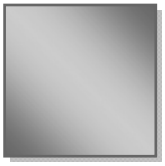	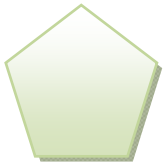	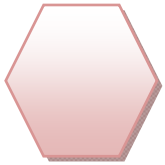

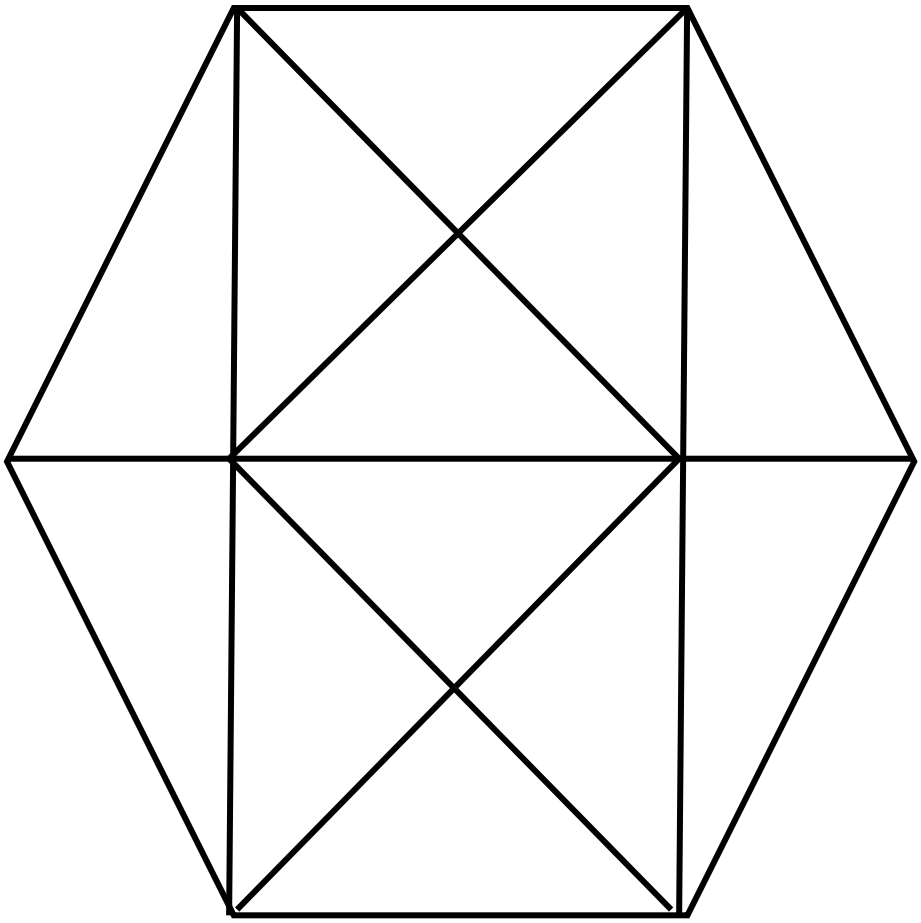

Materialer	Hvor svært?
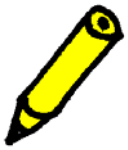 Blyant	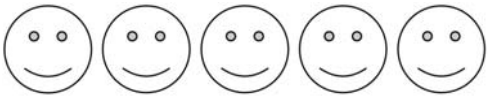 Hvor sjovt? 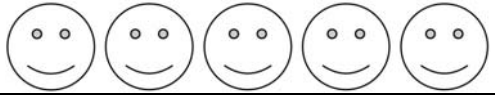

Farv tegningen

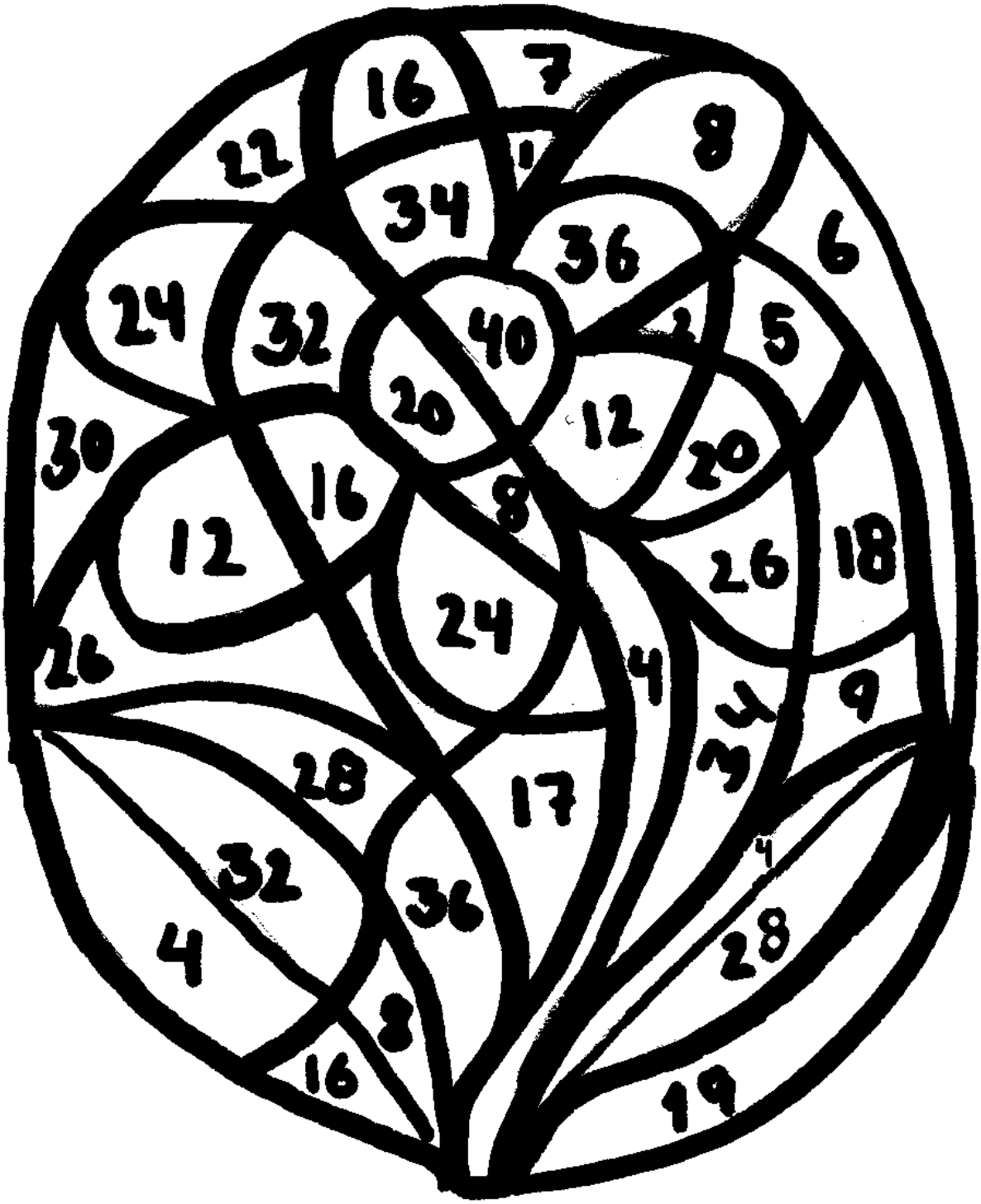

Farv alle tal i 4-tabellen